Exercice 1

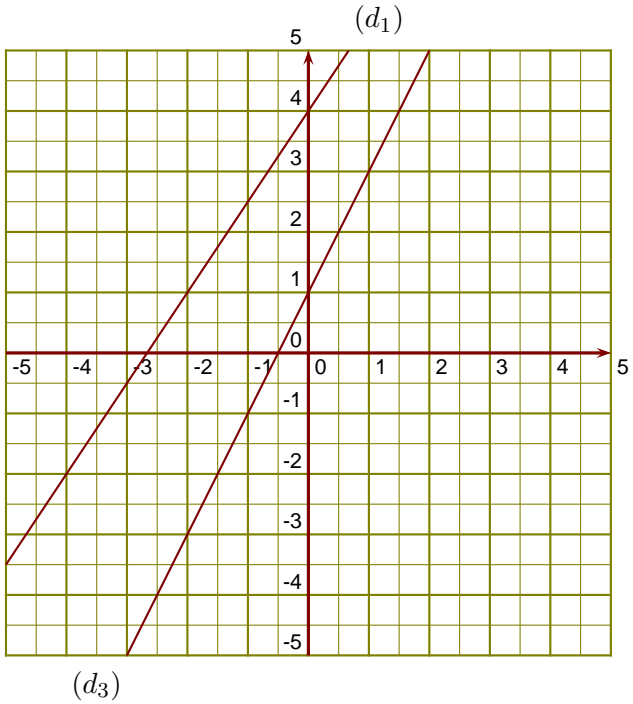

(d_1) est la droite représentative de la fonction u.

►**1.** Donner un nombre qui a pour image $-0{,}5$ par la fonction u.

►**2.** Donner l'image de -4 par la fonction u.

►**3.** Tracer la droite représentative (d_2) de la fonction $f : x \longmapsto -2\,x + 4$.

►**4.** Déterminer l'expression de la fonction g représentée ci-contre par la droite (d_3).

Exercice 2

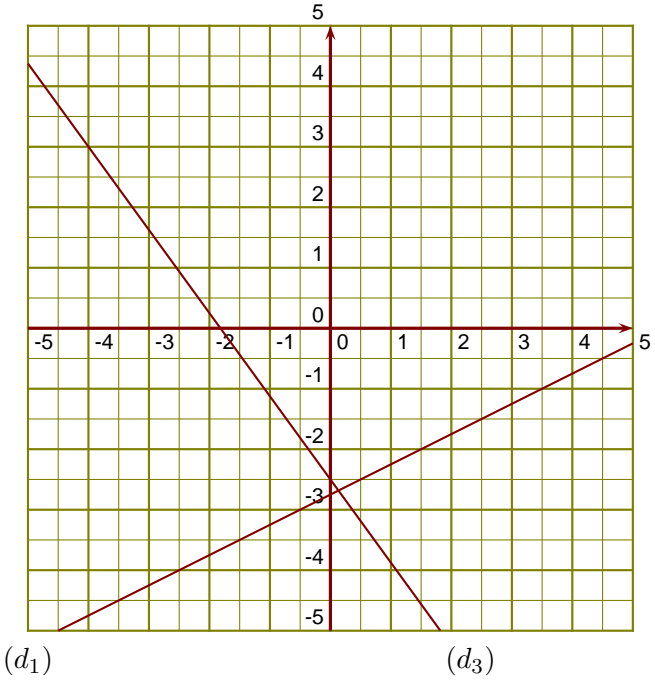

(d_1) est la droite représentative de la fonction g.

►**1.** Donner l'image de 3,5 par la fonction g.

►**2.** Donner un nombre qui a pour image $-3{,}5$ par la fonction g.

►**3.** Tracer la droite représentative (d_2) de la fonction $h : x \longmapsto -\dfrac{3}{2}\,x + 1$.

►**4.** Déterminer l'expression de la fonction k représentée ci-contre par la droite (d_3).

Exercice 3

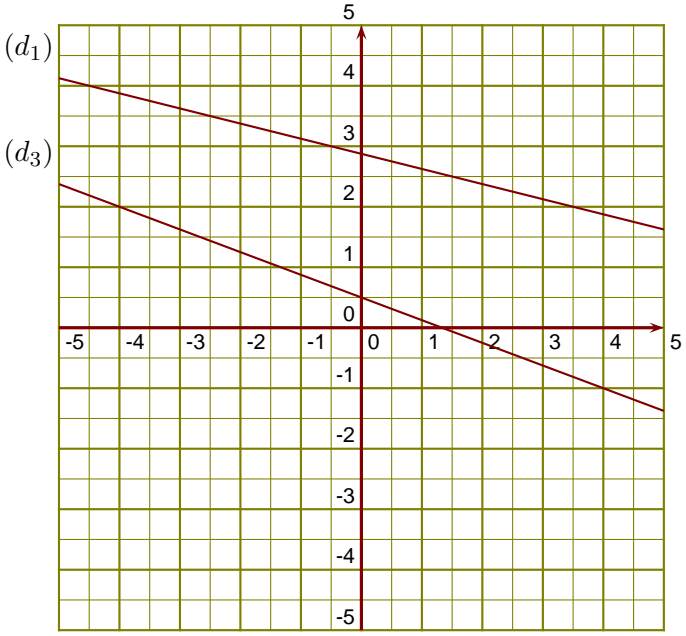

(d_1) est la droite représentative de la fonction k.

►**1.** Donner l'image de $-2{,}5$ par la fonction k.

►**2.** Donner un antécédent de 2 par la fonction k.

►**3.** Tracer la droite représentative (d_2) de la fonction $l : x \longmapsto \dfrac{5}{2}x - 2$.

►**4.** Déterminer l'expression de la fonction u représentée ci-contre par la droite (d_3).

Exercice 4

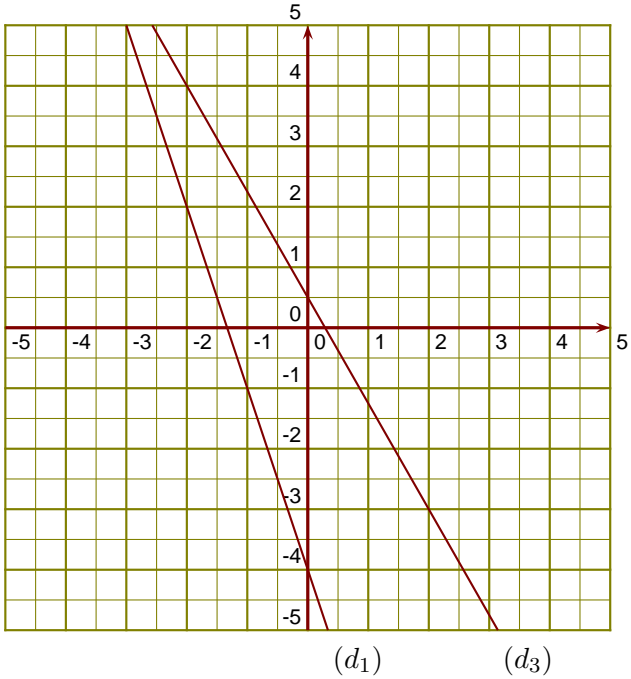

(d_1) est la droite représentative de la fonction h.

►**1.** Donner l'image de $-2{,}5$ par la fonction h.

►**2.** Donner un antécédent de 0,5 par la fonction h.

►**3.** Tracer la droite représentative (d_2) de la fonction $k : x \longmapsto \dfrac{1}{3}x - 1$.

►**4.** Déterminer l'expression de la fonction l représentée ci-contre par la droite (d_3).