## Exercice 1

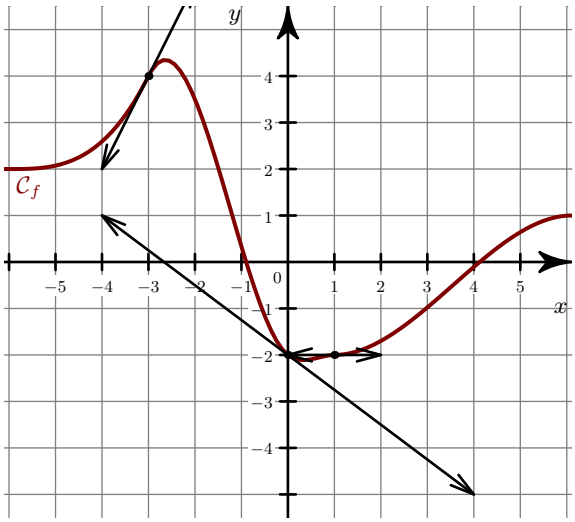

**►1.** Déterminer graphiquement les nombres dérivés de la fonction $f$ en $x = -3$ $x = 0$ $x = 1$.

**►2.** On considère le tableau de valeurs suivant :

| $x$ | $-5$ | $-1$ | $0$ | $5$ |
|---|---|---|---|---|
| $g(x)$ | $1$ | $1$ | $3$ | $-1$ |
| $g'(x)$ | $\frac{1}{2}$ | $0$ | $2$ | $-3$ |

**a)** Dans un nouveau repère, placer les points de la courbe $\mathcal{C}_g$ ainsi connus.

**b)** Tracer les tangentes à $\mathcal{C}_g$ en ces points.

**c)** Donner une allure possible de la courbe $\mathcal{C}_g$.

## Exercice 2

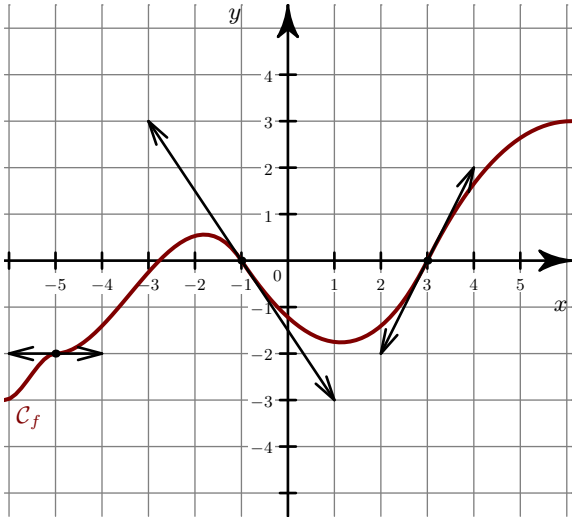

**►1.** Déterminer graphiquement les nombres dérivés de la fonction $f$ en $x = -5$ $x = -1$ $x = 3$.

**►2.** On considère le tableau de valeurs suivant :

| $x$ | $-3$ | $-2$ | $1$ | $5$ |
|---|---|---|---|---|
| $g(x)$ | $-2$ | $-1$ | $-3$ | $0$ |
| $g'(x)$ | $-3$ | $0$ | $1$ | $\frac{4}{3}$ |

**a)** Dans un nouveau repère, placer les points de la courbe $\mathcal{C}_g$ ainsi connus.

**b)** Tracer les tangentes à $\mathcal{C}_g$ en ces points.

**c)** Donner une allure possible de la courbe $\mathcal{C}_g$.

## Exercice 3

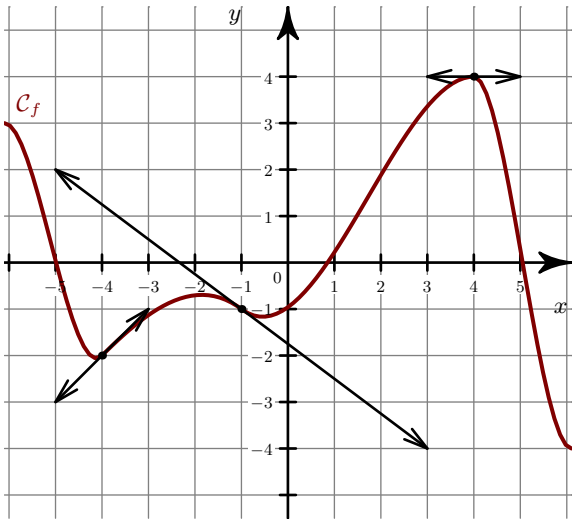

**►1.** Déterminer graphiquement les nombres dérivés de la fonction $f$ en $x = -4$ $x = -1$ $x = 4$.

**►2.** On considère le tableau de valeurs suivant :

| $x$ | $-3$ | $-2$ | $2$ | $3$ |
|---|---|---|---|---|
| $g(x)$ | $0$ | $-4$ | $-4$ | $-1$ |
| $g'(x)$ | $1$ | $\frac{-1}{3}$ | $3$ | $0$ |

**a)** Dans un nouveau repère, placer les points de la courbe $\mathcal{C}_g$ ainsi connus.

**b)** Tracer les tangentes à $\mathcal{C}_g$ en ces points.

**c)** Donner une allure possible de la courbe $\mathcal{C}_g$.

## Exercice 4

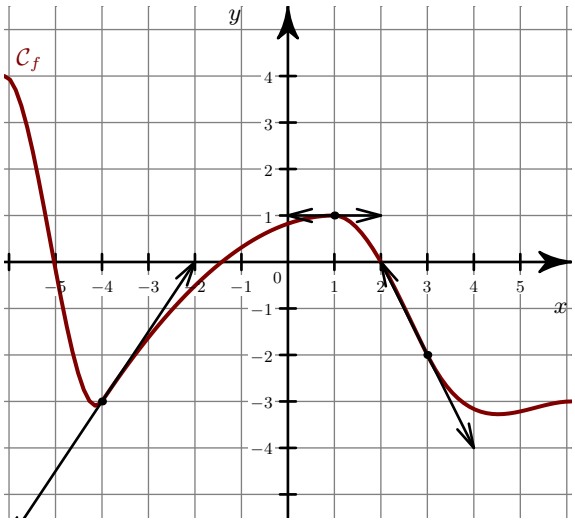

**►1.** Déterminer graphiquement les nombres dérivés de la fonction $f$ en $x = -4$ $x = 1$ $x = 3$.

**►2.** On considère le tableau de valeurs suivant :

| $x$ | $-4$ | $-3$ | $2$ | $5$ |
|---|---|---|---|---|
| $g(x)$ | $4$ | $3$ | $3$ | $3$ |
| $g'(x)$ | $\frac{2}{3}$ | $-3$ | $3$ | $0$ |

**a)** Dans un nouveau repère, placer les points de la courbe $\mathcal{C}_g$ ainsi connus.

**b)** Tracer les tangentes à $\mathcal{C}_g$ en ces points.

**c)** Donner une allure possible de la courbe $\mathcal{C}_g$.

## Exercice 5

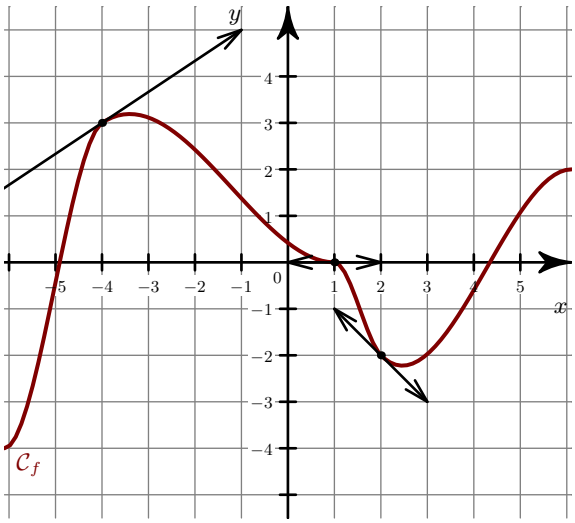

**►1.** Déterminer graphiquement les nombres dérivés de la fonction $f$ en $x = -4$ $x = 1$ $x = 2$.

**►2.** On considère le tableau de valeurs suivant :

| $x$ | $-4$ | $0$ | $2$ | $5$ |
|---|---|---|---|---|
| $g(x)$ | $3$ | $1$ | $4$ | $4$ |
| $g'(x)$ | $4$ | $0$ | $\frac{3}{4}$ | $-3$ |

**a)** Dans un nouveau repère, placer les points de la courbe $\mathcal{C}_g$ ainsi connus.

**b)** Tracer les tangentes à $\mathcal{C}_g$ en ces points.

**c)** Donner une allure possible de la courbe $\mathcal{C}_g$.

## Exercice 6

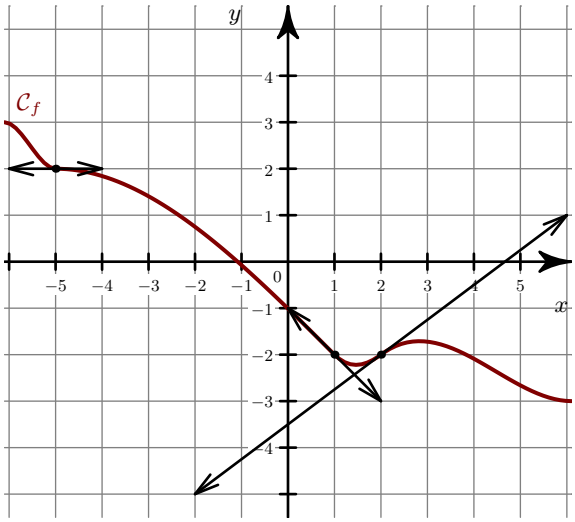

**►1.** Déterminer graphiquement les nombres dérivés de la fonction $f$ en $x = -5$ $x = 1$ $x = 2$.

**►2.** On considère le tableau de valeurs suivant :

| $x$ | $-2$ | $-1$ | $1$ | $4$ |
|---|---|---|---|---|
| $g(x)$ | $-1$ | $2$ | $1$ | $-4$ |
| $g'(x)$ | $-4$ | $\frac{4}{3}$ | $3$ | $0$ |

**a)** Dans un nouveau repère, placer les points de la courbe $\mathcal{C}_g$ ainsi connus.

**b)** Tracer les tangentes à $\mathcal{C}_g$ en ces points.

**c)** Donner une allure possible de la courbe $\mathcal{C}_g$.