## Corrigé de l'exercice 1

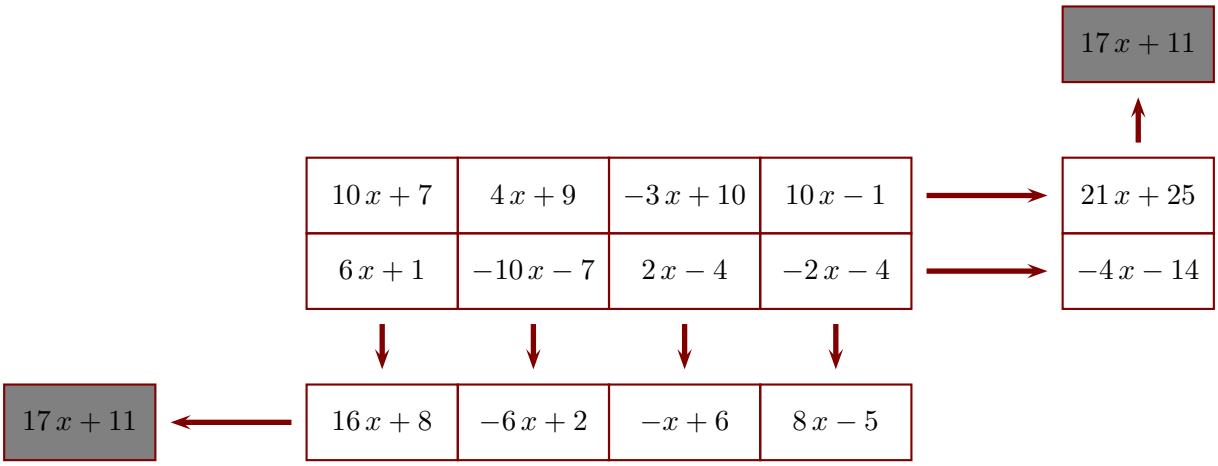

Le principe est le suivant : l'extrémité de chaque flèche indique la somme de la ligne ou de la colonne correspondante. Compléter, sachant que $x$ représente un nombre quelconque et que le contenu des deux cases grises doit être le même.

**Ligne du bas :**

$A = 10\,x + 7 + 6\,x + 1$
$A = 10\,x + 6\,x + 7 + 1$
$A = (10 + 6)\ x + 8$
$\boxed{A = 16\,x + 8}$

$B = 4\,x + 9 - 10\,x - 7$
$B = 4\,x - 10\,x + 9 - 7$
$B = (4 - 10)\ x + 2$
$\boxed{B = -6\,x + 2}$

$C = -3\,x + 10 + 2\,x - 4$
$C = -3\,x + 2\,x + 10 - 4$
$C = (-3 + 2)\ x + 6$
$\boxed{C = -x + 6}$

$D = 10\,x - 1 - 2\,x - 4$
$D = 10\,x - 2\,x - 1 - 4$
$D = (10 - 2)\ x - 5$
$\boxed{D = 8\,x - 5}$

**Colonne de droite :**

$E = 6\,x + 1 - 10\,x - 7 + 2\,x - 4 - 2\,x - 4$
$E = 6\,x - 10\,x + 2\,x - 2\,x + 1 - 7 - 4 - 4$
$E = (6 - 10 + 2 - 2)\ x - 14$
$\boxed{E = -4\,x - 14}$

$F = 10\,x + 7 + 4\,x + 9 - 3\,x + 10 + 10\,x - 1$
$F = 10\,x + 4\,x - 3\,x + 10\,x + 7 + 9 + 10 - 1$
$F = (10 + 4 - 3 + 10)\ x + 25$
$\boxed{F = 21\,x + 25}$

**Cases grises :**

$G = 16\,x + 8 - 6\,x + 2 - x + 6 + 8\,x - 5$
$G = 16\,x - 6\,x - x + 8\,x + 8 + 2 + 6 - 5$
$G = (16 - 6 - 1 + 8)\ x + 11$
$\boxed{G = 17\,x + 11}$

$H = -4\,x - 14 + 21\,x + 25$
$H = -4\,x + 21\,x - 14 + 25$
$H = (-4 + 21)\ x + 11$
$\boxed{H = 17\,x + 11}$

## Corrigé de l'exercice 2

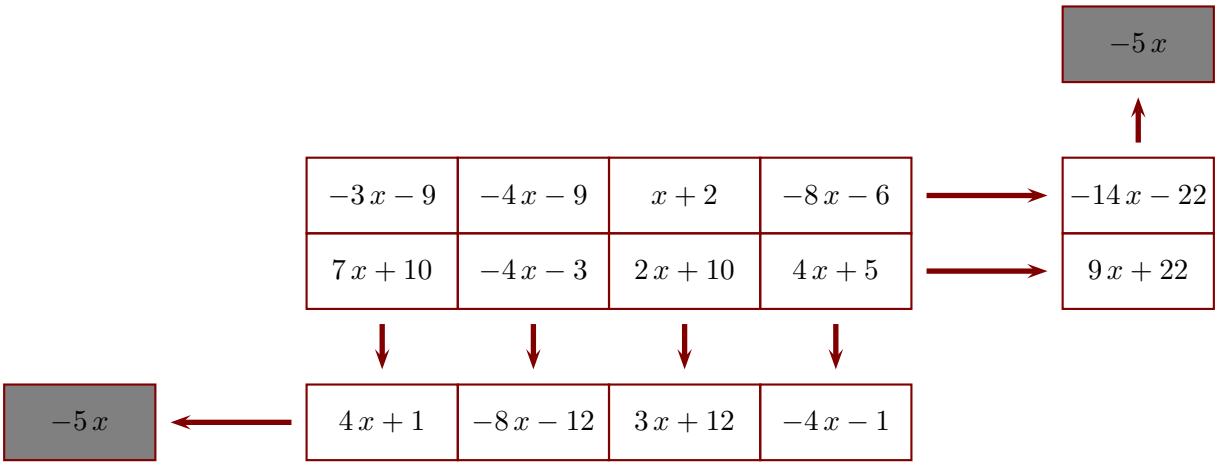

Le principe est le suivant : l'extrémité de chaque flèche indique la somme de la ligne ou de la colonne correspondante. Compléter, sachant que $x$ représente un nombre quelconque et que le contenu des deux cases grises doit être le même.

**Ligne du bas :**

$A = -3\,x-9+7\,x+10$
$A = -3\,x+7\,x-9+10$
$A = (-3+7)\ x+1$
$\boxed{A = 4\,x+1}$

$B = -4\,x-9-4\,x-3$
$B = -4\,x-4\,x-9-3$
$B = (-4-4)\ x-12$
$\boxed{B = -8\,x-12}$

$C = x+2+2\,x+10$
$C = x+2\,x+2+10$
$C = (1+2)\ x+12$
$\boxed{C = 3\,x+12}$

$D = -8\,x-6+4\,x+5$
$D = -8\,x+4\,x-6+5$
$D = (-8+4)\ x-1$
$\boxed{D = -4\,x-1}$

**Colonne de droite :**

$E = 7\,x+10-4\,x-3+2\,x+10+4\,x+5$
$E = 7\,x-4\,x+2\,x+4\,x+10-3+10+5$
$E = (7-4+2+4)\ x+22$
$\boxed{E = 9\,x+22}$

$F = -3\,x-9-4\,x-9+x+2-8\,x-6$
$F = -3\,x-4\,x+x-8\,x-9-9+2-6$
$F = (-3-4+1-8)\ x-22$
$\boxed{F = -14\,x-22}$

**Cases grises :**

$G = 4\,x+1-8\,x-12+3\,x+12-4\,x-1$
$G = 4\,x-8\,x+3\,x-4\,x+1-12+12-1$
$G = (4-8+3-4)\ x$
$\boxed{G = -5\,x}$

$H = 9\,x+22-14\,x-22$
$H = 9\,x-14\,x+22-22$
$H = (9-14)\ x$
$\boxed{H = -5\,x}$

## Corrigé de l'exercice 3

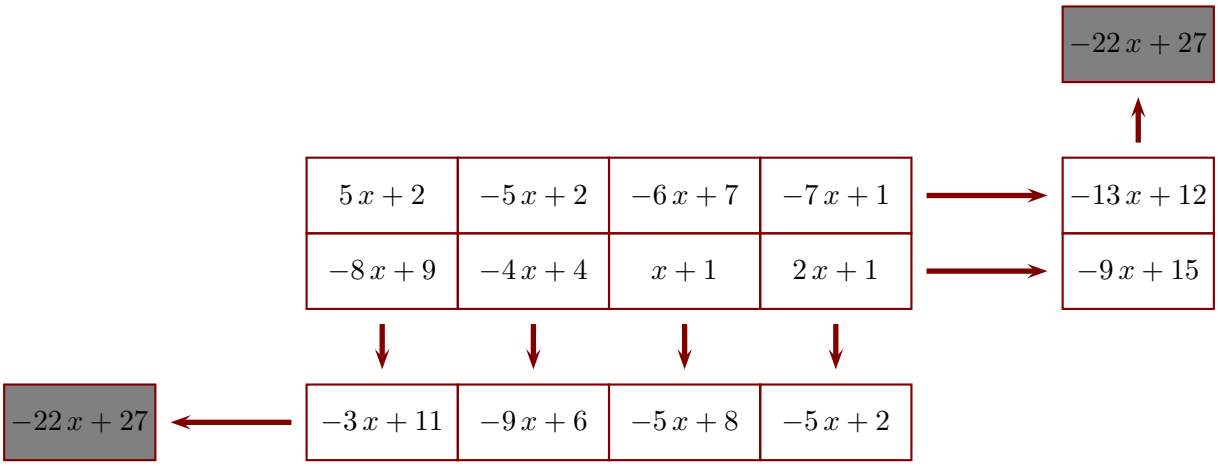

Le principe est le suivant : l'extrémité de chaque flèche indique la somme de la ligne ou de la colonne correspondante. Compléter, sachant que $x$ représente un nombre quelconque et que le contenu des deux cases grises doit être le même.

**Ligne du bas :**

$A = 5\,x + 2 - 8\,x + 9$
$A = 5\,x - 8\,x + 2 + 9$
$A = (5 - 8)\ x + 11$
$\boxed{A = -3\,x + 11}$

$B = -5\,x + 2 - 4\,x + 4$
$B = -5\,x - 4\,x + 2 + 4$
$B = (-5 - 4)\ x + 6$
$\boxed{B = -9\,x + 6}$

$C = -6\,x + 7 + x + 1$
$C = -6\,x + x + 7 + 1$
$C = (-6 + 1)\ x + 8$
$\boxed{C = -5\,x + 8}$

$D = -7\,x + 1 + 2\,x + 1$
$D = -7\,x + 2\,x + 1 + 1$
$D = (-7 + 2)\ x + 2$
$\boxed{D = -5\,x + 2}$

**Colonne de droite :**

$E = -8\,x + 9 - 4\,x + 4 + x + 1 + 2\,x + 1$
$E = -8\,x - 4\,x + x + 2\,x + 9 + 4 + 1 + 1$
$E = (-8 - 4 + 1 + 2)\ x + 15$
$\boxed{E = -9\,x + 15}$

$F = 5\,x + 2 - 5\,x + 2 - 6\,x + 7 - 7\,x + 1$
$F = 5\,x - 5\,x - 6\,x - 7\,x + 2 + 2 + 7 + 1$
$F = (5 - 5 - 6 - 7)\ x + 12$
$\boxed{F = -13\,x + 12}$

**Cases grises :**

$G = -3\,x + 11 - 9\,x + 6 - 5\,x + 8 - 5\,x + 2$
$G = -3\,x - 9\,x - 5\,x - 5\,x + 11 + 6 + 8 + 2$
$G = (-3 - 9 - 5 - 5)\ x + 27$
$\boxed{G = -22\,x + 27}$

$H = -9\,x + 15 - 13\,x + 12$
$H = -9\,x - 13\,x + 15 + 12$
$H = (-9 - 13)\ x + 27$
$\boxed{H = -22\,x + 27}$