Exercice 1

Compléter le tableau suivant :
Les droites en gras sont parallèles.

Données	Figure codée	Propriété	Conclusion
	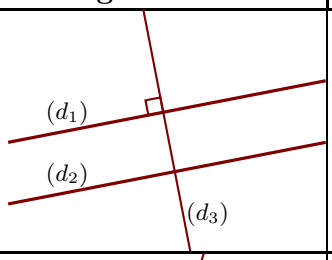		
	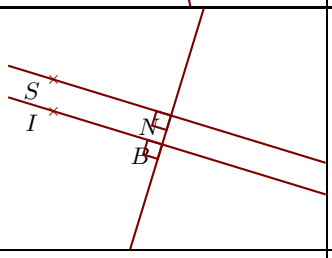		
$(d_2)//(d_3)$ et $(d_2)//(d_1)$			

Exercice 2

Compléter le tableau suivant :
Les droites en gras sont parallèles.

Données	Figure codée	Propriété	Conclusion
	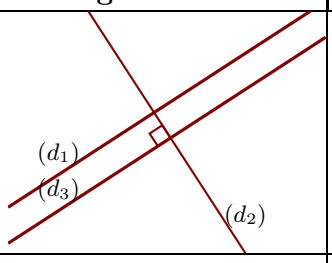		
$(d_3)//(d_2)$ et $(d_3)//(d_1)$			
	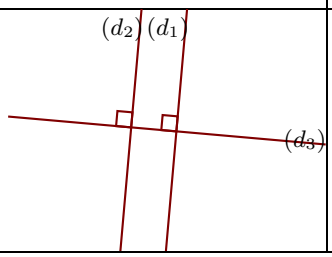		

Exercice 3

Compléter le tableau suivant :
Les droites en gras sont parallèles.

Données	Figure codée	Propriété	Conclusion
$(DG)//(HI)$ et $(DG)//(QS)$			
$(AC) \perp (AE)$ et $(EH) \perp (AE)$			
	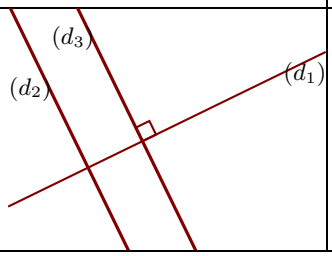		

Exercice 4

Compléter le tableau suivant :
Les droites en gras sont parallèles.

Données	Figure codée	Propriété	Conclusion
	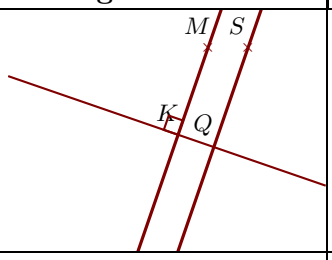		
$(d_3) \perp (d_1)$ et $(d_2) \perp (d_1)$			
$(d_3)//(d_2)$ et $(d_3)//(d_1)$			